右の図のように，「鳥」，「取」という文字が書かれている立方体の展開図として正しいものを，下のア～エから１つ選び，記号で答えなさい。

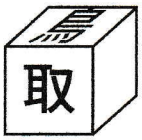

ア

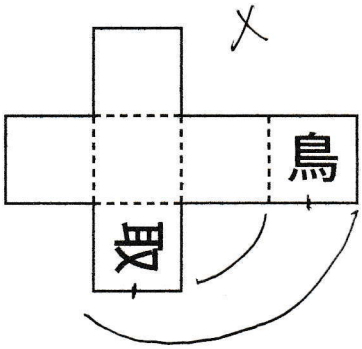

イ

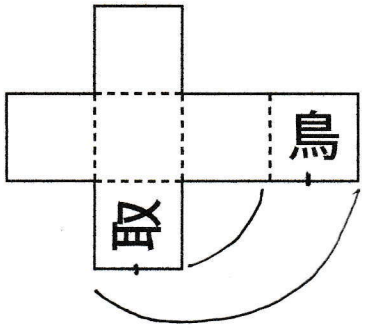

ウ

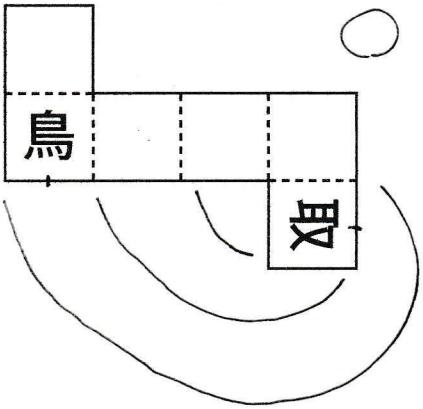

エ

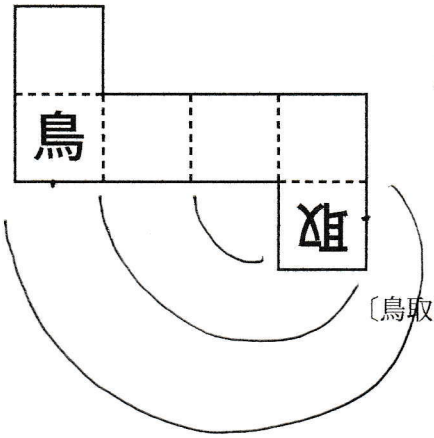

〔鳥取県〕

ウ

取という文字を
回転させていってもよい。